Balónkový kvíz

Zpracováno podle knížky:

Krumphanzlová,V.: Knížka pro chytré děti, Portál, Praha 2002

1.

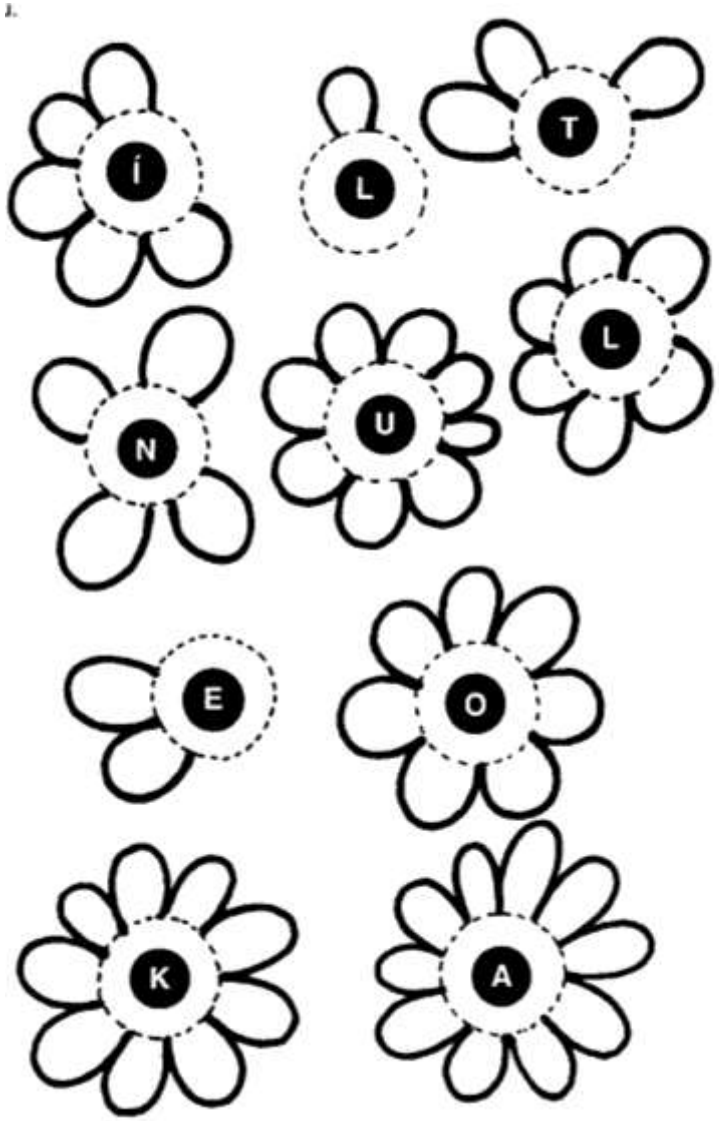

Která slova ukrývají květy?

2.

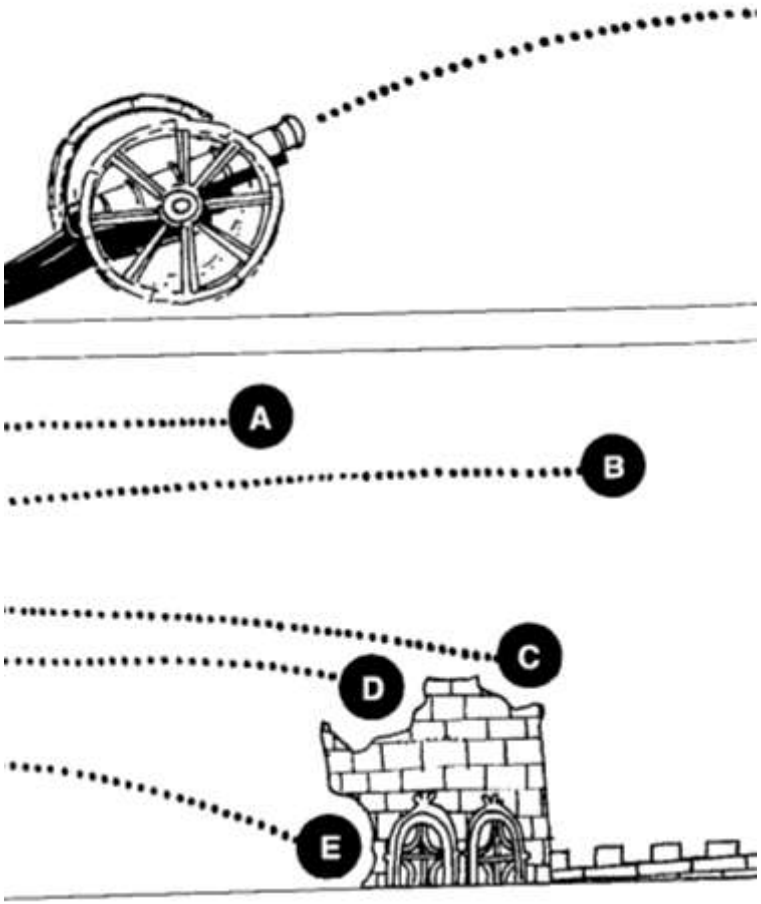

Odhadni, která z koulí A,B,C,D vyletěla z děla na obrázku.

3.

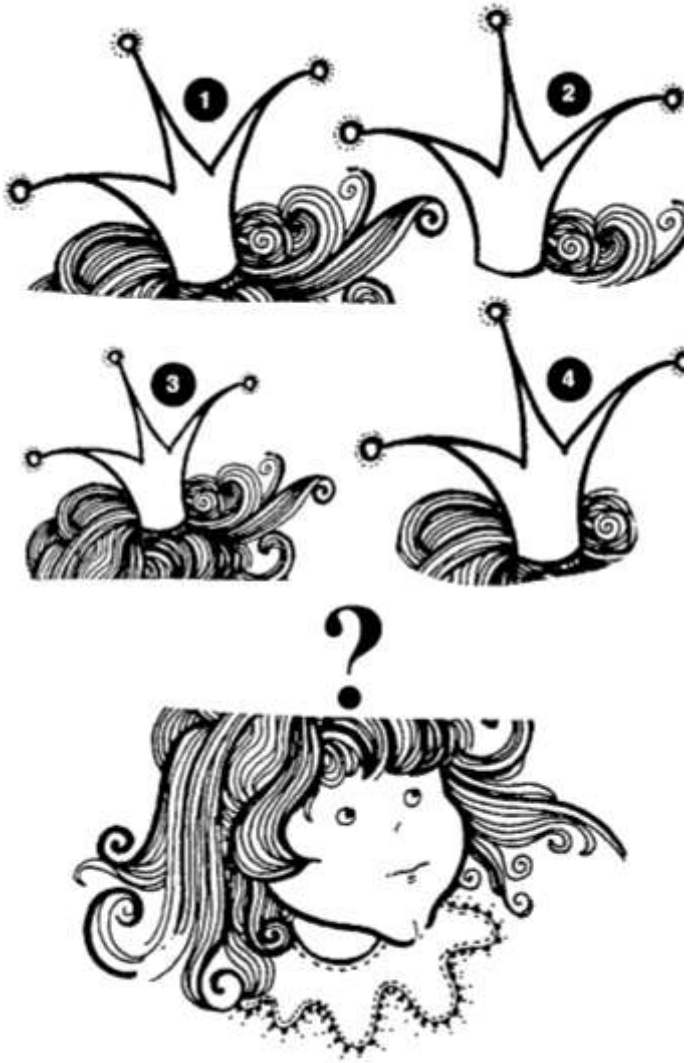

Která korunka s vlasy přesně doplní hlavu princezny?

4.

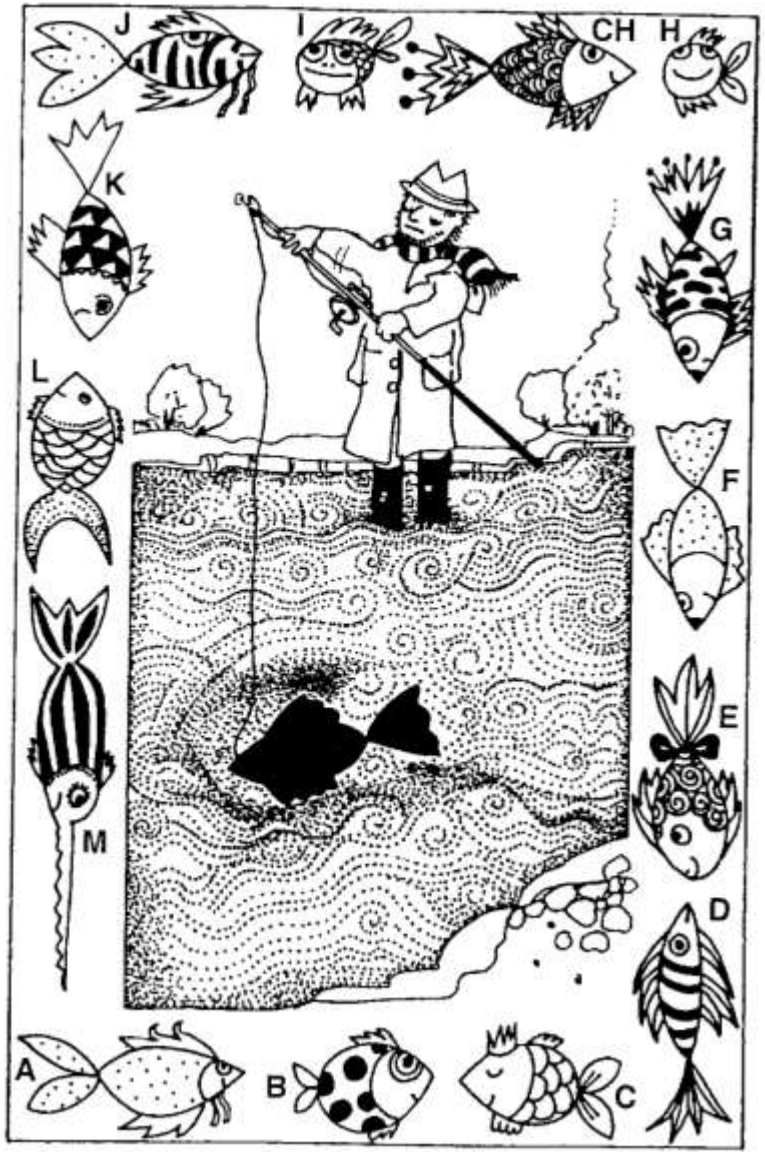

Urči písmeno, jímž je označena ryba, kterou rybář chytí. Její stín vidíte ve vodě.

5.

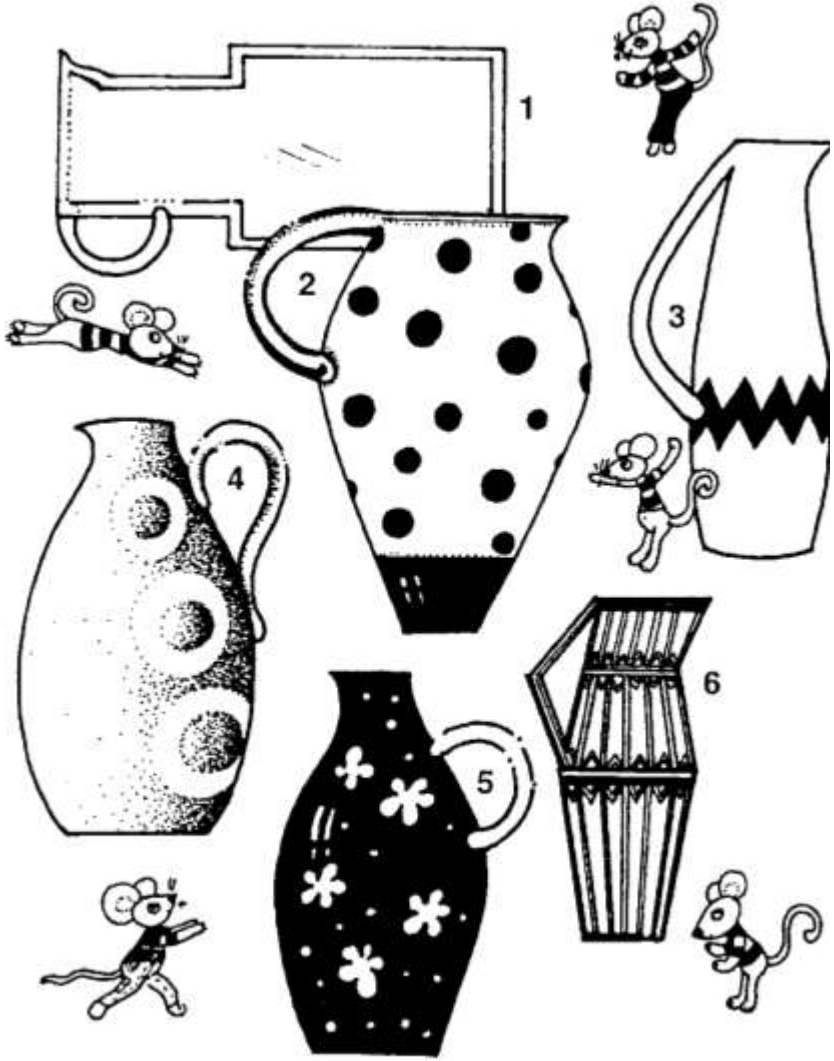

Který džbán je nejvyšší a který nejnižší?

6.

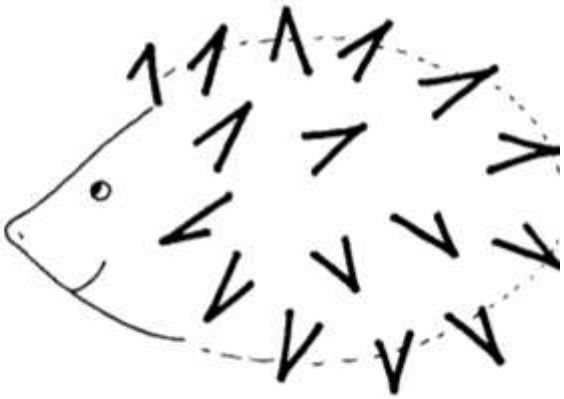

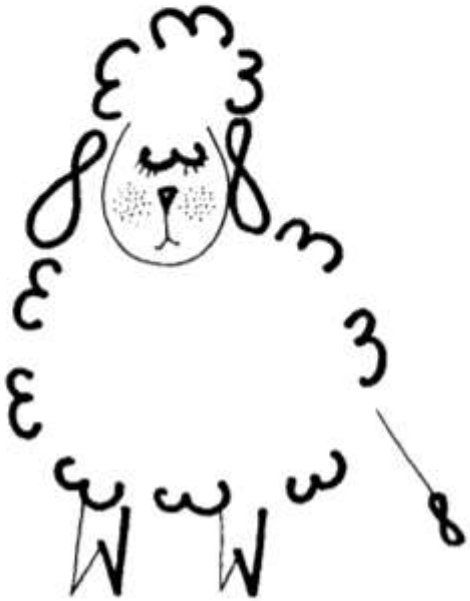

Urči součet všech čísel, které se objevují na obrázku.

7.

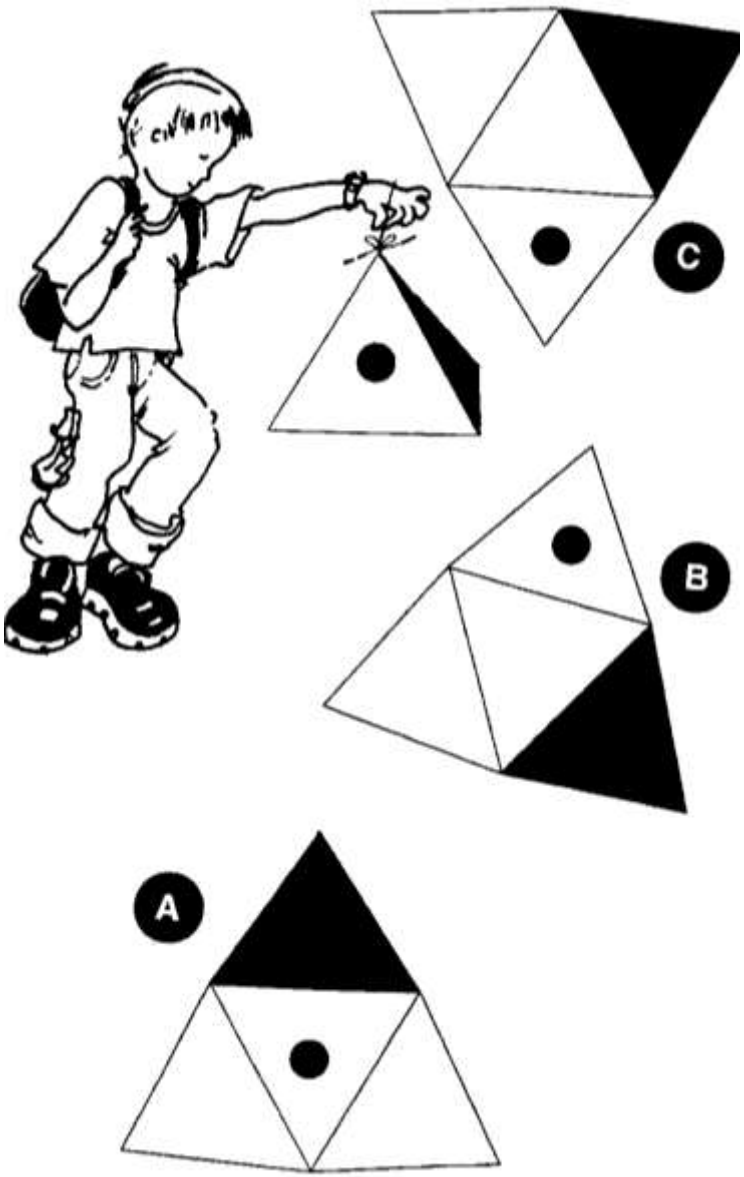

Který z jehlanů A,B,C drží Pavel v ruce?

8.

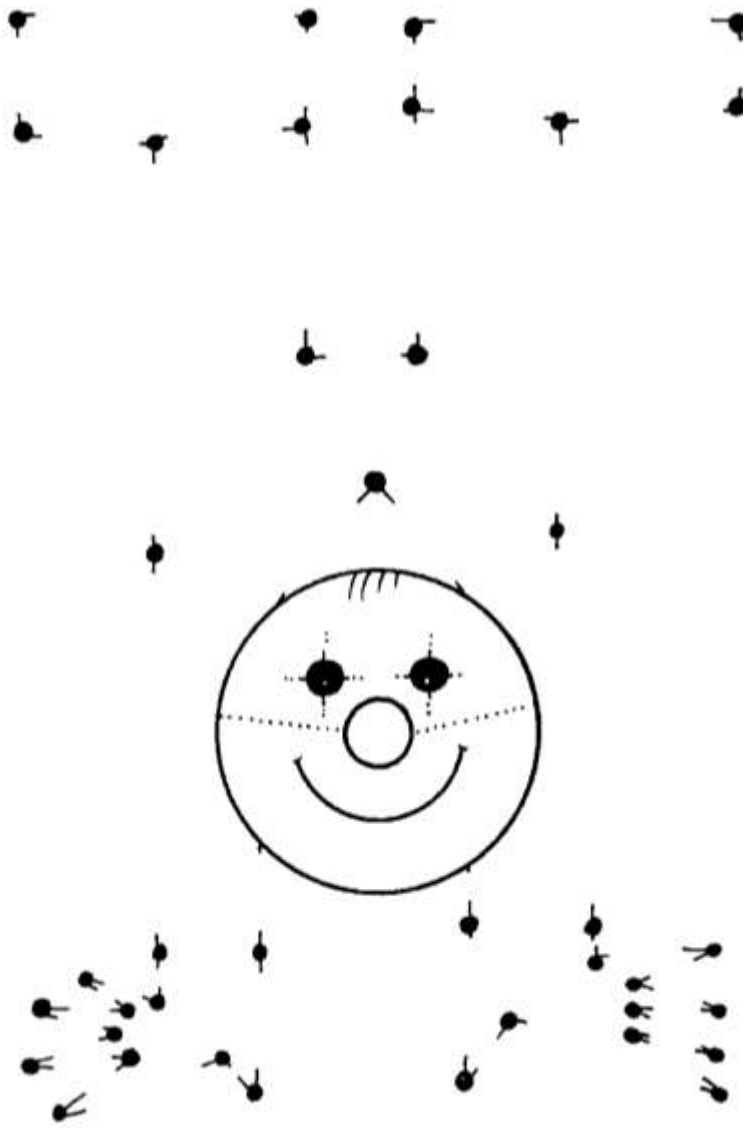

Poznáš, kdo je na obrázku?

9.

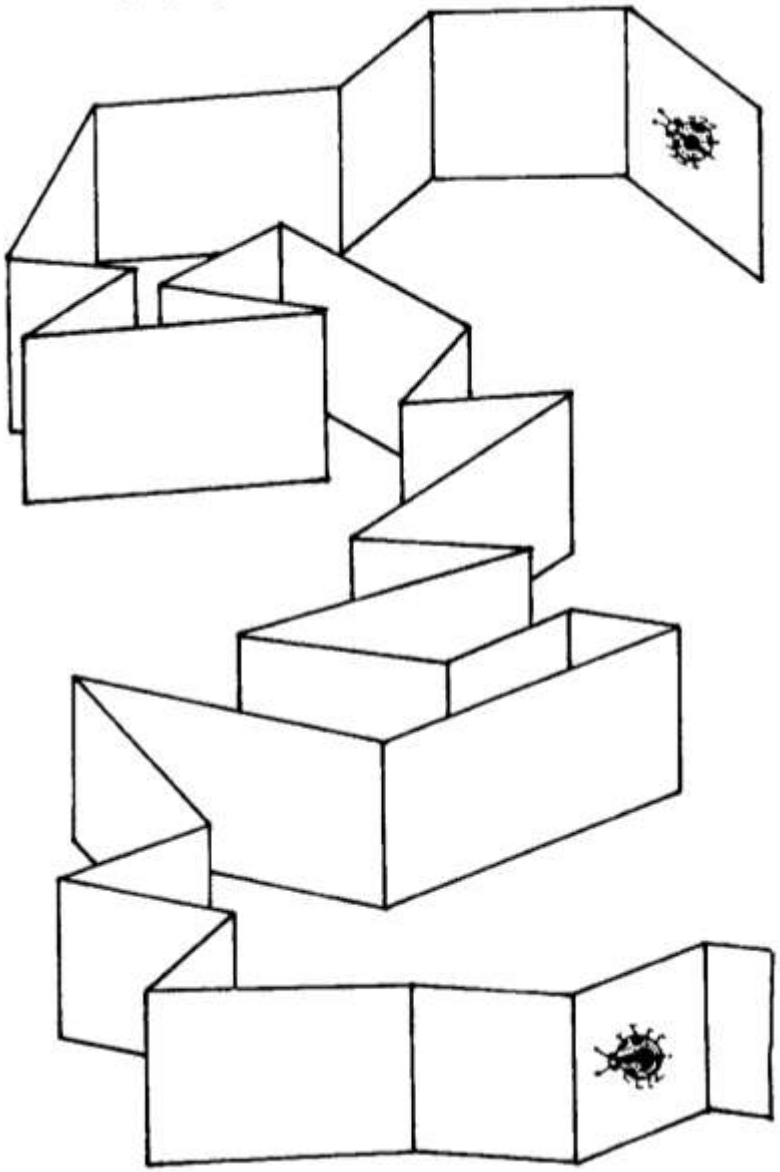

Zjisti, zda se berušky na své cestě potkají.

10.

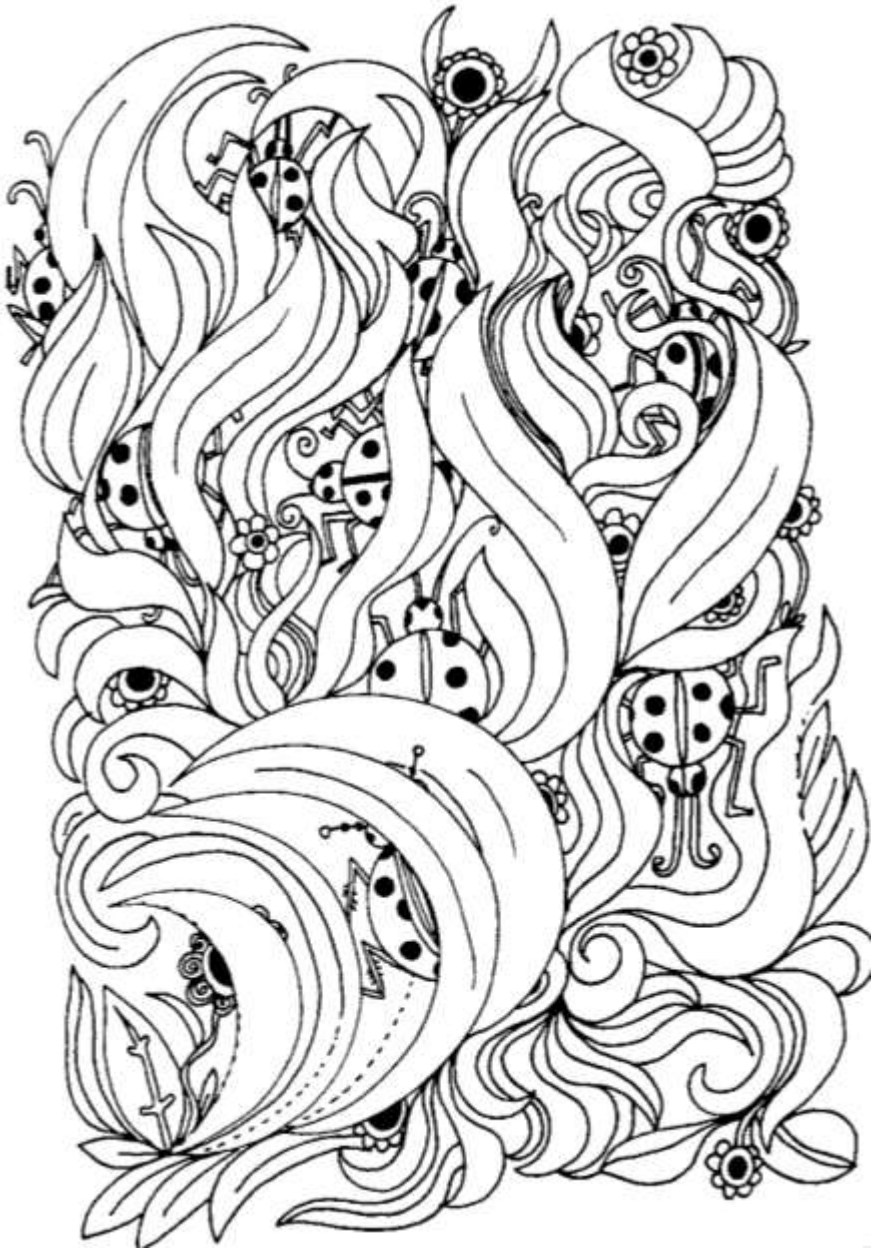

Kolik berušek najdeš v trávě?

11.

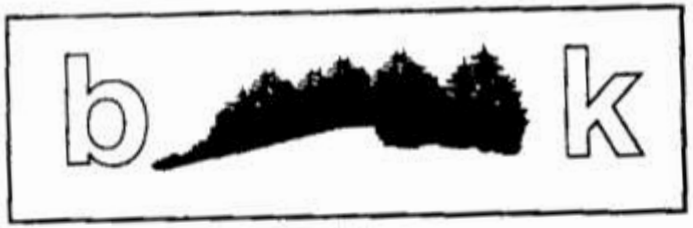

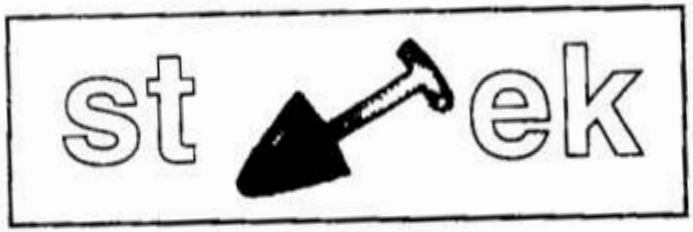

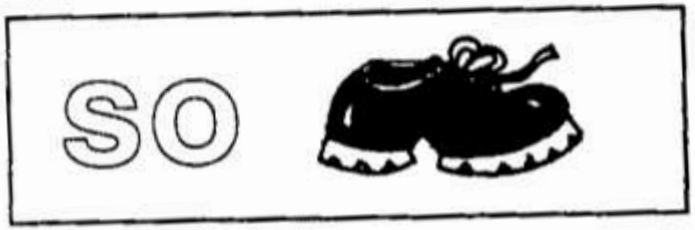

Vylušti tři skrývačky.

12.

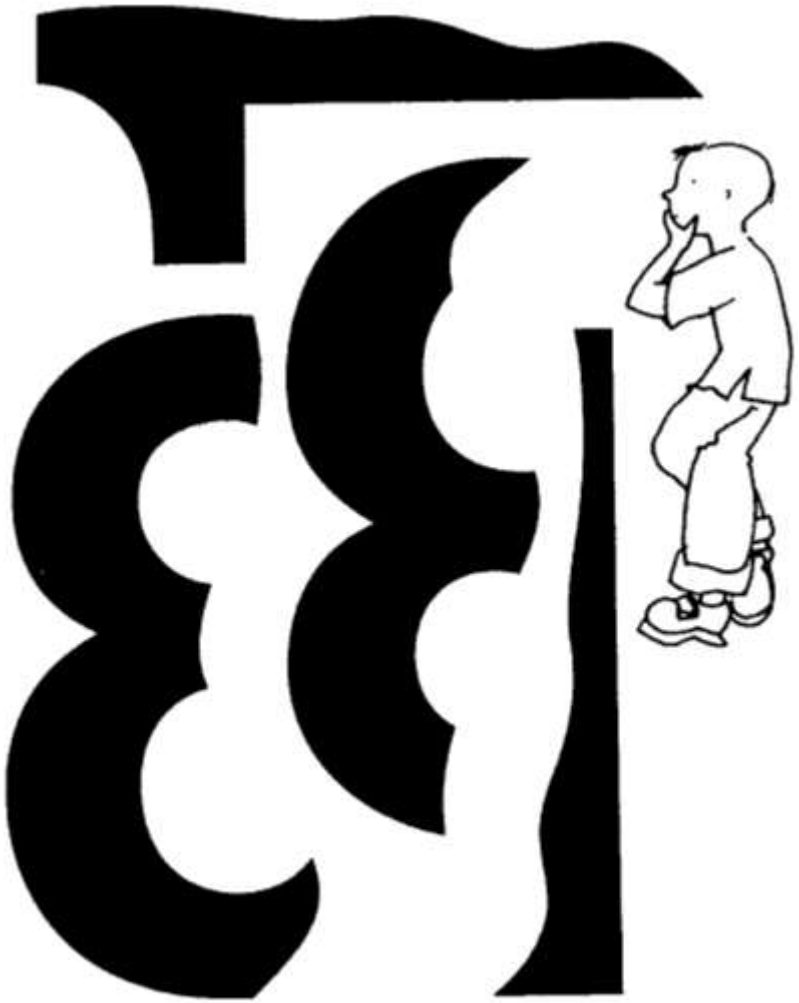

Jaké dvě číslice je možno složit ze čtyř částí na obrázku?

13.

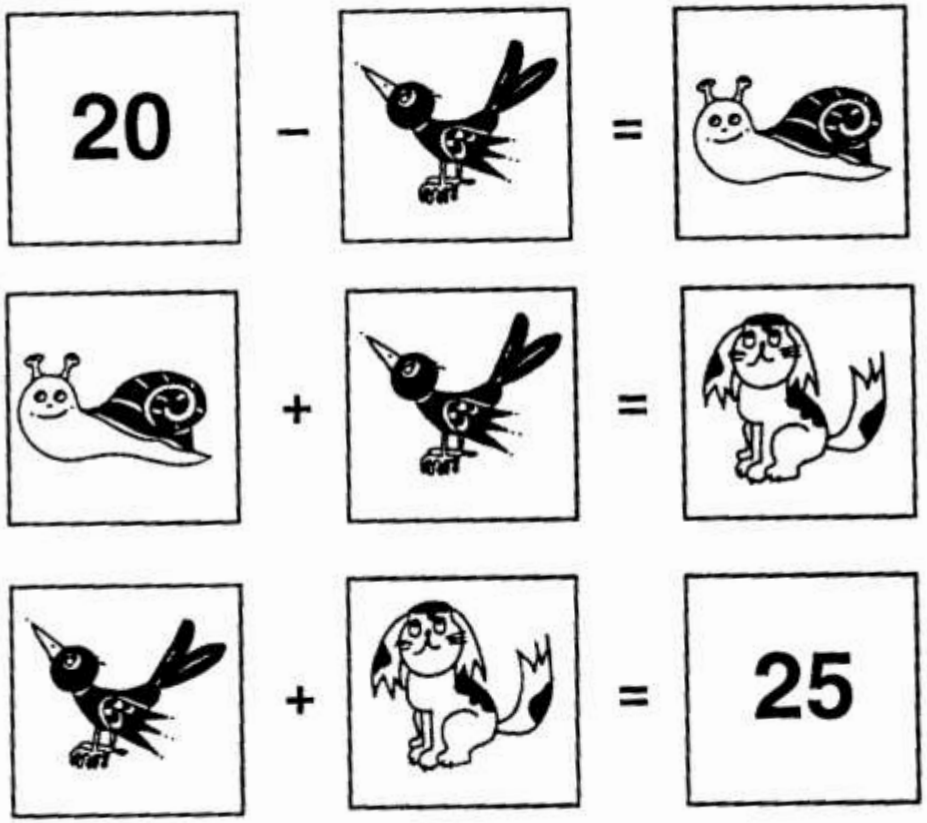

K obrázkům přiřaď čísla tak, aby platily všechny tři rovnosti.

14.

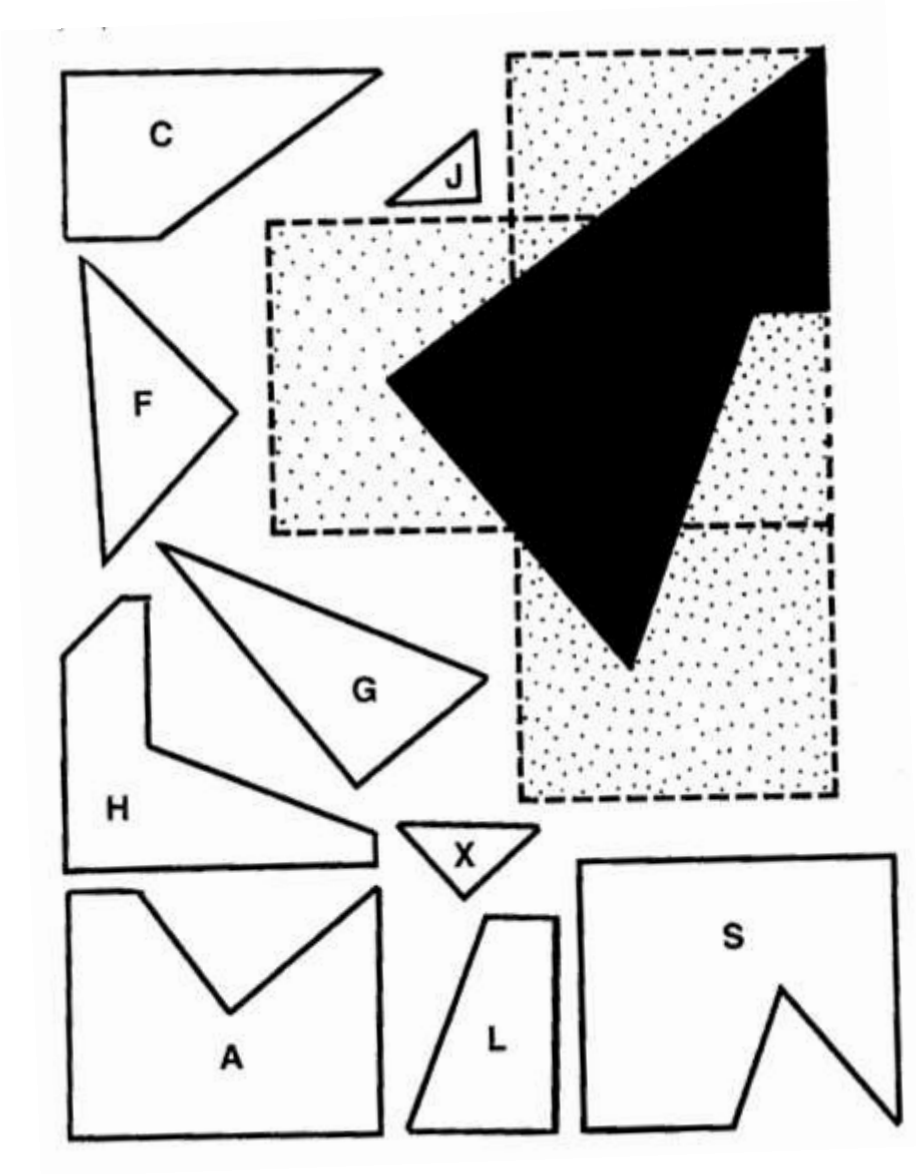

Urči, které obrazce označené písmeny jsou shodné s jednotlivými vytečkovanými poli.

Správné odpovědi:

1. Letní louka
2. Koule C
3. Obrázek 1
4. 1, Ryba F
5. Nejvyšší nejnižší 6
6. 75
7. Síť B
8. Klaun
9. Nepotkají se
10. 9 berušek
11. blesk, strejček, sobota
12. Pes 20, pták 5, šnek 15
13. 8 a 1
14. A, C,J , L, S